いくつ　あるかな？１（積み木）

みぎの　つみきは 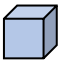 が　いくつで　できていますか。

つみきと　おなじ　かずだけ、みぎの　ますめに　○を　かきましょう。

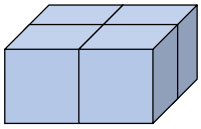	○	○	○	○	

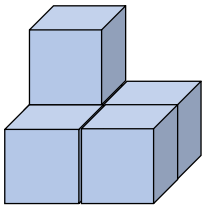	○	○	○	○	○

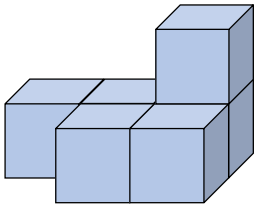	○	○	○	○	○
	○				

さくらぷりんと
www.kodomoprint.com

いくつ　あるかな？２（積み木）

みぎの　つみきは　 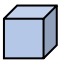 　が　いくつで　できていますか。

つみきと　おなじ　かずだけ、みぎの　ますめに　○を　かきましょう。

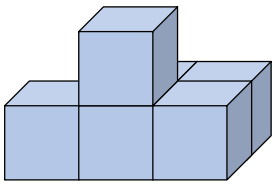

○	○	○	○	○
○				

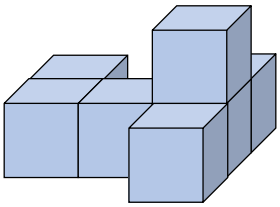

○	○	○	○	○
○	○			

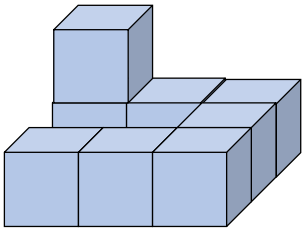

○	○	○	○	○
○	○	○		

さくらぷりんと
www.kodomoprint.com

いくつ　あるかな？３（積み木）

みぎの　つみきは　 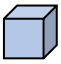 　が　いくつで　できていますか。

つみきと　おなじ　かずだけ、みぎの　ますめに　○を　かきましょう。

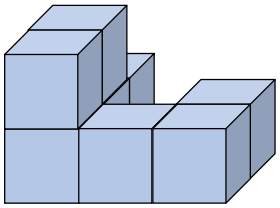

○	○	○	○	○
○	○	○		

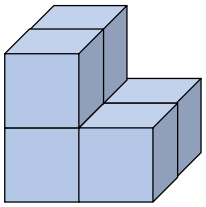

○	○	○	○	○
○				

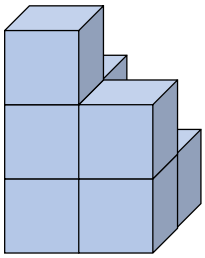

○	○	○	○	○
○	○	○		

さくらぷりんと
www.kodomoprint.com

いくつ　あるかな？4（積み木）

みぎの　つみきは　 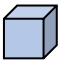 　が　いくつで　できていますか。

つみきと　おなじ　かずだけ、みぎの　ますめに　○を　かきましょう。

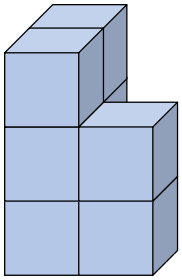	○	○	○	○	○
	○	○	○		

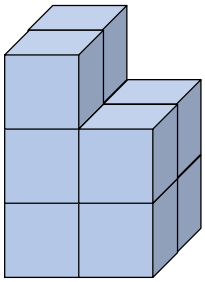	○	○	○	○	○
	○	○	○		

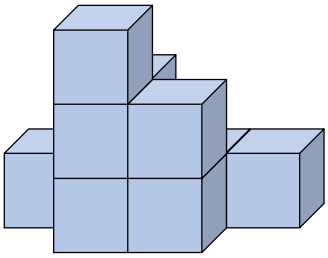	○	○	○	○	○
	○	○	○	○	○

さくらぷりんと
www.kodomoprint.com